නාලන්දා විද්‍යාලය - කොළඹ 10

NALANDA COLLEGE - COLOMBO 10

අධ්‍යයන පොදු සහතික පත්‍ර උසස් පෙළ විභාගය 2019

අවසාන වාර පරීක්ෂණය - 2018 ජූනි

ආර්ථික විද්‍යාව - II

12 ශ්‍රේණිය

21 S II

කාලය : පැය 03 යි

සටහන

* ප්‍රශ්න සියලුටම පමණක් පිළිතුරු සපයන්න.

01. (i) (අ) "ආර්ථික සම්පත්" යන්නෙන් කුමක් අදහස් වන්නේද? (ලකුණු 02)

(ආ) නිෂ්පාදනයේ ඵලදායිතාවය වැඩිවිය හැකි සාධක කවරේද? (ලකුණු 02)

(ii) සහල් සහ මිස්කව් යන භාණ්ඩ වර්ග දෙක පමණක් නිසදවන සරල ආර්ථිකයක් උපකල්පනය කරන්න. මිස්කව් නිෂ්පාදනය කරන ප්‍රමාණය ඒකක 05 බැගින් වැඩි කරන විට සහල් නිෂ්පාදනයෙන් කැප කරන ප්‍රමාණය පිළිවෙලින් 3, 6, 9, 12 හා 15 ක් වේ.

විකල්ප නිෂ්පාදන සංයෝග දැක්වෙන ලේඛනයක් හා ඊට අදාළ නිෂ්පාදන හැකියා මායිම් වක්‍රය ඇඳ දක්වන්න. (ලකුණු 04)

(iii) නිශ සම්පත් බෙදා වෙන් කිරීමෙහිලා වෙළඳපළ යාන්ත්‍රණයේ පවතින සීමාවන් කවරේද? (ලකුණු 04)

(iv) "සාධක වගීකරණයේ ලැබෙන ඉපයීම තුළ අන්තර්ගත ආර්ථික බදුකුලී ප්‍රමාණය සාධක සැපයුම් නම්‍යතාවය මත තීරණය වේ." මෙම ප්‍රකාශය පැහැදිලි කරන්න. (ලකුණු 04)

(v) භාණ්ඩික වැටුප හා මූර්ත වැටුප අතර වෙනස කුමක්ද? (ලකුණු 04)

02. (i) එක්තරා අවස්ථාවකදී A භාණ්ඩයේ මිල රු. 10 ක් වූ විට මුළු අලෙවි වටිනාකම රු. 1500 ක් වන අතර මිල රු. 12 ක් වනවිට අලෙවි වටිනාකම රු. 1560 ක් දක්වා වැඩි වෙනැයි සිතන්න. රු. 10 මිලේදී මෙම භාණ්ඩයට ඇති ඉල්ලුමේ මිල නම්‍යතාව නම්‍යද අනම්‍යද යන්න පැහැදිලි කරන්න. (ලකුණු 04)

(ii) කිසියම් භාණ්ඩයක මිල ඉහළ යනවිට ඉල්ලුම් ප්‍රමාණය අඩුවේ. මේ ආර්ථික සංසිද්ධිය හඳුන්වා දෙන්න හේතු පැහැදිලි කරන්න. (ලකුණු 04)

(iii) කිසියම් භාණ්ඩයක සම්කුලිත මිල රු. 30 ක් වන අතර සමතුලිත ප්‍රමාණය 300 ක් වේ. මෙම මිල නිෂ්පාදකයින්ට ප්‍රමාණවත් නොවූ නිසා රජය රු. 35 ක සහතික මිලක් පනවන ලදී. මේ නිසා නිෂ්පාදන ඒකක 350 දක්වා වැඩිවූ අතර එම ප්‍රමාණය වෙළඳපළේ අලෙවි කරගත හැකි වූයේ රු. 25 මිල යටතේය. රජයේ මිල ආධාරක ප්‍රතිපත්තිය යටතේ නිෂ්පාදකයින්ට ගෙවීමට සිදුවන වටිනාකම සොයන්න? (ලකුණු 04)

(iv) භාණ්ඩයක මිල රු. 5 ක් වේ නම් සෙකට ඒකක 750 ක් ඉල්ලුම් කරන අතර ඒකක 250 ක් සැපයේ. අනෙකුත් දේ ස්ථාවරව පවතින බව සිතන්න. භාණ්ඩයේ මිල රු. 5 කින් ඉහළ හෝ පහළ ගියහොත් ඉල්ලුම් හා සැපයුම් ප්‍රමාණ ඒකක 250 කින් අඩු හෝ වැඩිවේ. මිල රු. 5 දී ඉල්ලුම් නම්‍යතාව ගණනය කරන්න. (ලකුණු 02)

(v) ආර්ථික විද්‍යාව පිළිබඳ ඔබගේ ඇතුම් ඇසුරින් පහත දැක්වෙන සිද්ධීන් පැහැදිලි කරන්න.

(අ) මෙම කන්නයේදී ගොවීන් ලැබූ අස්වැන්න වෙනදාට වඩා සරුවිය. එහෙත් ඔවුන්ගේ අලෙවි ආදායම පහත වැටුණි.

(ආ) රජය එක්තරා භාණ්ඩයකට අයකරන බදු ඉහළ දැමීමත් එමගින් වැඩි බදු ආදායමක් ලබා ගැනීමට අපොහොසත් විය.

(ඇ) එක්තරා ඉල්ලුම් වක්‍රයක් යටතේ මිල අඩු ඉල්ලුම් ප්‍රමාණයෙන් ගුණනය විට ලැබෙන පිළිතුර සමාන වේ. (ලකුණු 06)

03. පහත සඳහන් ඉල්ලුම් හා සැපයුම් සමීකරණ භාවිතා කරමින් අසා ඇති ප්‍රශ්නවලට පිළිතුරු සපයන්න.

$$Qd = 200 - 20P$$
$$Qs = 20P$$

(i) රු. 5 ක වරය අවශ්‍ය මිලක් පැනවුවහොත් අධි සැපයුම මිලදී ගැනීම වෙනුවෙන් රජයේ වියදම කොපමණද? (ලකුණු 03)

(ii) අධි සැපයුම මිලදී ගැනීමෙන් පසු අනිවාර්ය සුභසාධනය කොපමණද? (ලකුණු 02)

(iii) රු. 10 ක බද්දක් පැනවීමෙන් පසු නව සැපයුම් සමීකරණය සොයන්න. (ලකුණු 02)

(iv) බද්දෙන් පසු නව සමතුලිත මිල හා ප්‍රමාණය ප්‍රස්තාර ඝටනයක් ඇසුරෙන් දක්වන්න. (ලකුණු 04)

(v) බද්දෙන් පසු නිෂ්පාදකයාට ලැබෙන මිල කොපමණද? (ලකුණු 02)

(vi) බද්ද පැනවීමෙන් පසු ඇතිවන අධි බදු බර කොපමණද? (ලකුණු 02)

(vii) බද්ද පැනවීම නිසා රජයට ලැබෙන බදු ආදායම කොපමණද? (ලකුණු 02)

(viii) බද්දෙන් පසු ආර්ථික අකාර්යක්ෂමතාව කොපමණද? (ලකුණු 04)

04. (i) නිෂ්පාදන ක්‍රියාවලියක කෙටිකාලය හා දිගුකාලය යනුවෙන් වෙන්කර දක්වන්නේ කෙසේද? (ලකුණු 04)

(ii) එක්තරා ආයතනයක කිසියම් මාසයකට අදාළ තොරතුරු පහත සඳහා ඇත.

අමුද්‍රව්‍ය	රු. 20,000
ඉන්ධන	රු. 5,000
බදුකුලී	රු. 11,000
පොලී ගෙවීම්	රු. 7,000
වැටුප්	රු. 12,000
ප්‍රාමාණික ලාභ	රු. 25,000
පරිපාලන වියදම්	රු. 10,000
නිමවූම් ඒකකයක මිල	රු. 500
නිෂ්පාදන ඒකක ගණන	200

ඉහත තොරතුරු ඇසුරෙන් පහත සඳහන් දෑ ගණනය කරන්න.

(අ) ආයතනයේ විචල්‍ය පිරිවැය හා ස්ථාවර පිරිවැය (ලකුණු 02)

(ආ) ඒකකයක ලාභය (ලකුණු 02)

(iii) ප්‍රාමාණික ලාභය හා ආර්ථිකය අතර වෙනස දක්වන්න. (ලකුණු 04)

(iv) පරිමාණානුකූල පිරිවැසුම් ඇතිවීමට බලපාන හේතු මොනවාද? (ලකුණු 04)

(v) "කාර්ය පිරිවැය තුළ ආරෝපිත පිරිවැය ඇතුළත් වේ." මෙම ප්‍රකාශය පැහැදිලි කරන්න. (ලකුණු 04)

05. (i) "පූර්ණ තරගකාරී වෙළඳපළක" හා "ඒකාධිකාරී තරග වෙළඳපළක" බොහෝවිට සමානකම් දැකිය හැකිය. එහෙත් මෙම වෙළඳපළවල් දෙක වෙන්කර දක්වන වෙනස්කම් ද දැකිය හැකිය. එසේ දැක්විය හැකි වෙනස්කම් දෙකක් සඳහන් කරන්න. (ලකුණු 02)

(ii) "ස්වභාවික ඒකාධිකාරයක්" යන්නෙන් කුමක් අදහස් වේද? (ලකුණු 02)

(iii) ශ්‍රී ලංකාවේ දක්නට ලැබෙන පහත සඳහන් කර්මාන්ත, ප්‍රධාන වෙළඳපළ ආකෘති අතුරින් කවරකට අයත්වේද?

(අ) පාවහන් (ආ) වාණිජ බැංකු (ඇ) ආපනශාලා

(ඈ) දුම්රිය ප්‍රවාහනය (ඉ) පොල් (ඊ) ජාතික ගුවන්පත්

(උ) ජාතික ජලසම්පාදනය (ඌ) දත්තාලේඛ නිෂ්පාදන ආයතන (ලකුණු 04)

(iv)

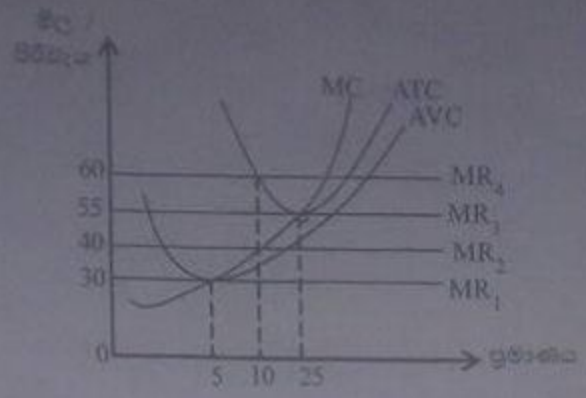

පහත රූප සටහන මගින් යෙදවුම් සලකනයේ කෙටි කාලයේදී ප්‍රාග්ධන පරිමාණයේ වෙනසකින් තොර සමස්ථ නිෂ්පාදන ආයතනයකි.

(අ) නිමවුම් ඒකකයක වෙළඳපල මිල රු. 40/- ක් පුරාවෙන් කෙටි කාලයේදී ලාභ උපරිම වීම සඳහා කවර නිමවුම් මට්ටමක් මෙම ආයතනය විසින් තෝරා ගනු ලැබේද? (ලකුණු 02)

(ආ) එහිදී ආයතනය උපයන ලාභය හෝ අලාභය කොපමණද? (ලකුණු 02)

(ඇ) ආයතනයේ ස්ථාවර පිරිවැය කොපමණද? (ලකුණු 02)

(ඈ) මෙම ආයතනය වසා දැමීමට තීරණය කරන මිල කියද? (ලකුණු 02)

(ඉ) මෙම ආයතනයේ කෙටි කාලීන සැපයුම් වක්‍රය ඇඳ දක්වන්න. (ලකුණු 02)

(v) "පූර්ණ තරගකාරී ආයතනයක් දිගු කාලයේදී ප්‍රාමාණික ලාභ ලබයි." එසේ වන්නේ කෙසේද? (ලකුණු 02)

06. (i) සාර්ව ආර්ථික අරමුණු යන්නෙන් කුමක් අදහස් වේද? එම අරමුණු මොනවාද? (ලකුණු 04)

(ii) ආර්ථිකයක විභව නිෂ්පාදනය හා සත්‍ය නිෂ්පාදනය යන්නෙන් කුමක් අදහස් වේද? (ලකුණු 04)

(iii) ව්‍යාපාර චක්‍ර යන්න හඳුන්වා එහි අවධීන් රූප සටහනක් ඇසුරෙන් පැහැදිලි කරන්න. (ලකුණු 04)

(iv) සිසියම් ආර්ථිකයක් සම්බන්ධයෙන් පහත සඳහන් දත්ත දීමට සපයා ඇත. (සියළුම සංඛ්‍යා රුපියල් මිලියන වලිනි.)

නිෂ්පාදන අංශය	නිමවුමේ වටිනාකම	අතරමැදි පරිභෝජනය
කෘෂි අංශය	2,000	500
කාර්මික අංශය	4,000	1500
සේවා අංශය	5,000	2000

නිෂ්පාදකයින්ගෙන් අයකළ නිෂ්පාදිත මත පනවන ලද බදු	500
නිෂ්පාදකයින්ට ලබාදුන් නිෂ්පාදිතය මත සහනාධාර	200
වෙළඳ ආන්තික හා ප්‍රවාහන ගාස්තු	400
ආනයන මත පනවන බදු	300
පාරිභෝගිකයන්ගෙන් අයකළ නිෂ්පාදිත මත පනවන බදු	100
පාරිභෝගිකයාට ලබාදුන් නිෂ්පාදිත මත සහනාධාර	50
ශුද්ධ විදේශ ප්‍රාථමික ආදායම	-220
ශුද්ධ විදේශ වර්තන සංක්‍රාමණ	270
ස්ථාවර ප්‍රාග්ධන පරිභෝජනය	250

1. මූලික මිල යටතේ දළ එකතු කළ අගය
2. නිෂ්පාදකයාගේ මිල යටතේ දළ එකතු කළ අගය
3. දළ දේශීය නිෂ්පාදිතය / ගැනුම්කරුගේ මිල යටතේ දළ එකතු කළ අගය
4. දළ ජාතික නිෂ්පාදිතය

(ලකුණු 2 × 4 = 08)

• • •

WWW.LOL.LK

BUY

PAST PAPERS

071 777 4440

Buy Online - www.LOL.lk

- GCE O/L
- GCE A/L
- PAST PAPERS
- SHORT NOTES

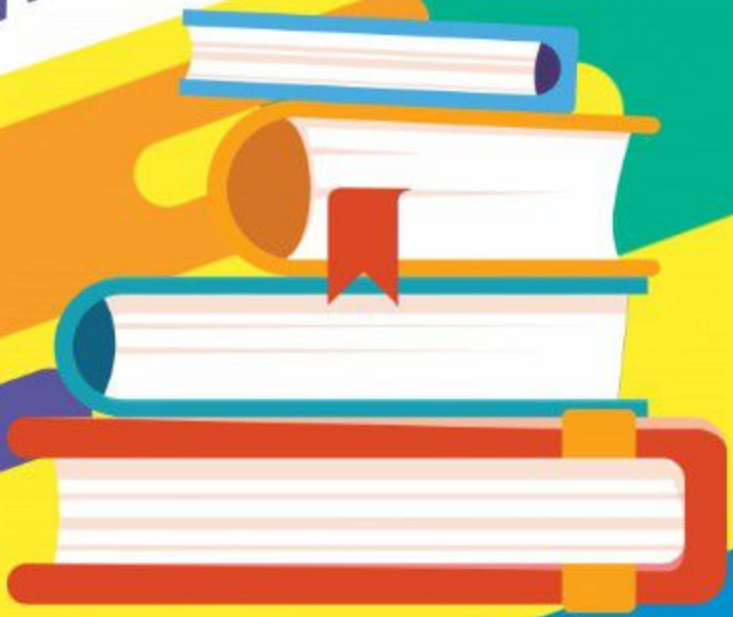

Protect Yourself From Coronavirus

YOU STAY AT HOME

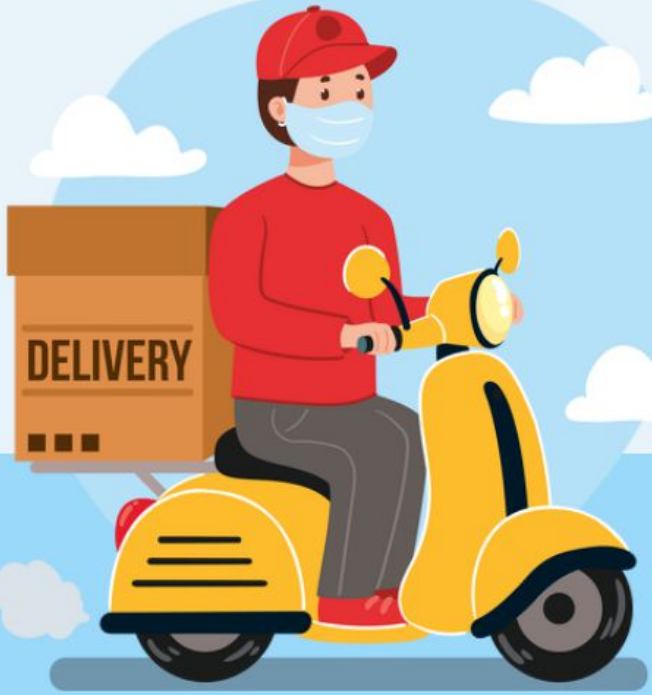

WE DELIVER!

ORDER NOW

075 699 9990

WWW.LOL.LK

TOP CATEGORIES

- GCE O/L Exam NEW
- Grade 09, 10 & 11
- Grade 06, 07 & 08
- Grade 04 & 05
- Grade 01, 02 & 03
- About Us
- Shop HOT
- Cart

HUGE SALE – SHOP NOW

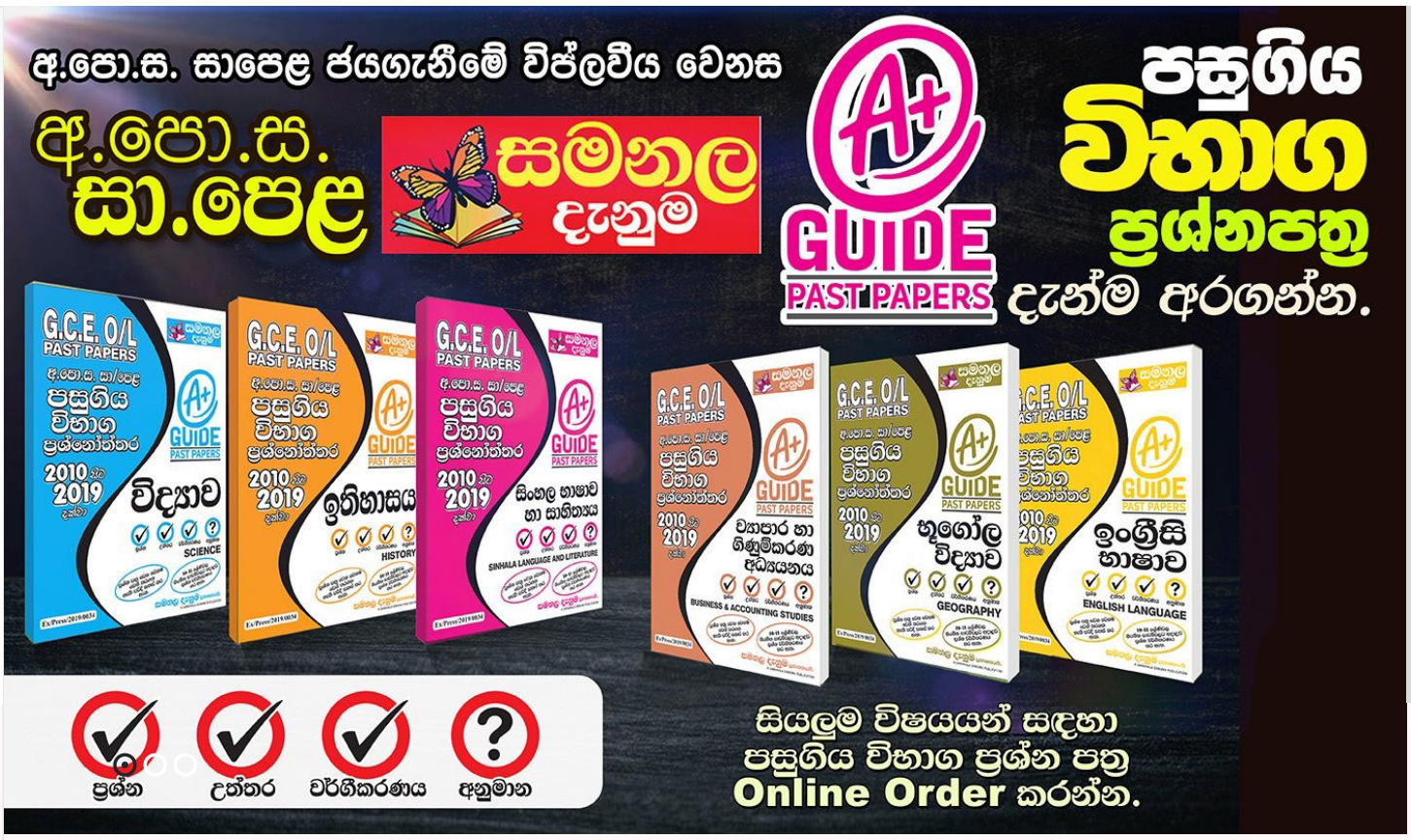

ISLANDWIDE DELIVERY
Free delivery on all orders over Rs. 3500

More than 1000+ Papers
For all major Subjects and mediums

ONLINE SUPPORT 24/7
Shopping Hotline 071 777 4440

FEATURED PRODUCTS

SORT BY

- GCE O/L Exam

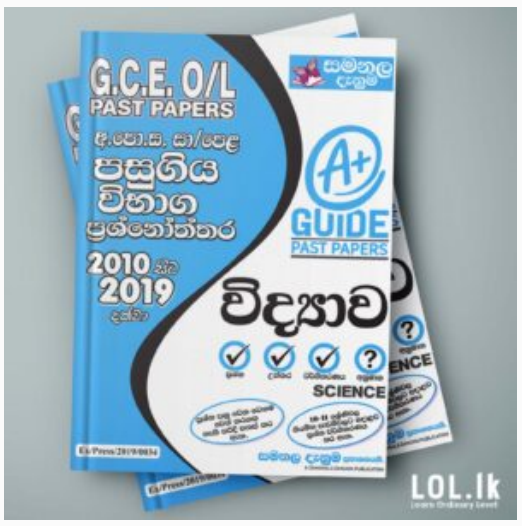

GCE O/L EXAM, SCIENCE
O/L Science Past Paper Book
රු 350.00
− 1 + ADD TO CART

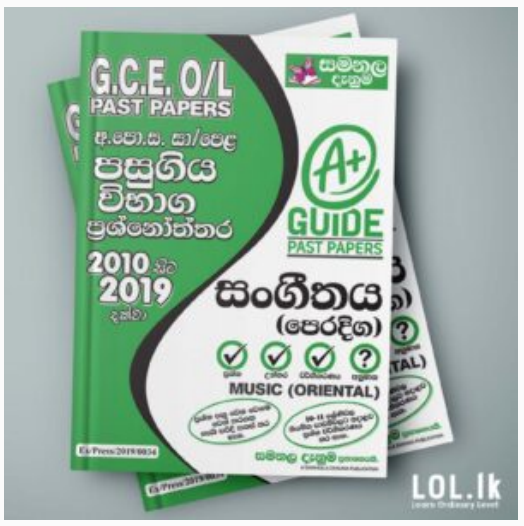

GCE O/L EXAM, MUSIC
O/L Music Past Paper Book
රු 350.00
− 1 + ADD TO CART

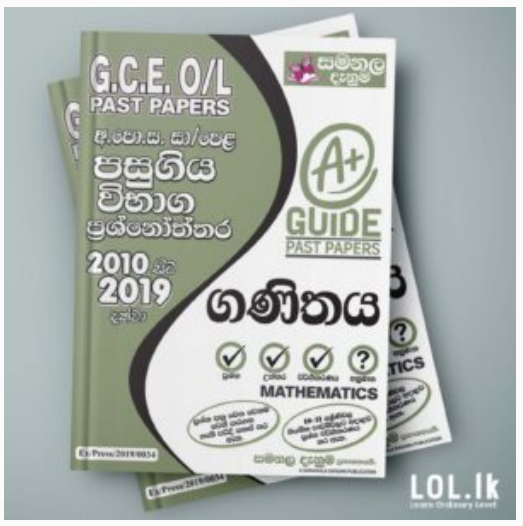

GCE O/L EXAM, MATHEMATICS
O/L Mathematics Past Paper Book
රු 350.00
− 1 + ADD TO CART

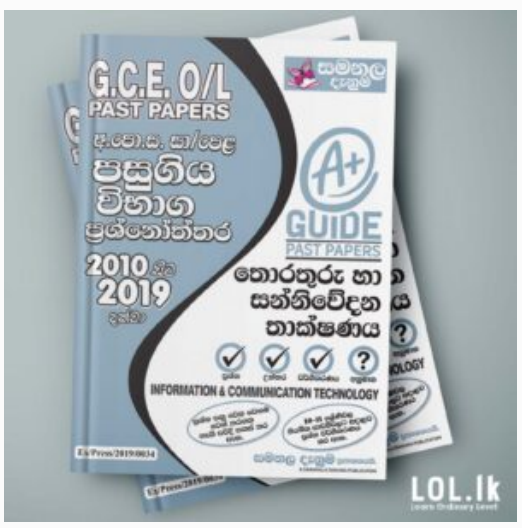

GCE O/L EXAM, INFORMATION & COMMUNICATION TECHNOL...
O/L Information & Communication Tec...
රු 350.00

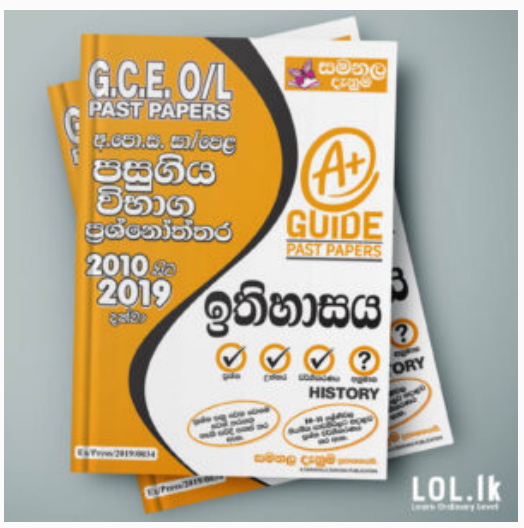

GCE O/L EXAM, HISTORY
O/L History Past Paper Book
රු 350.00

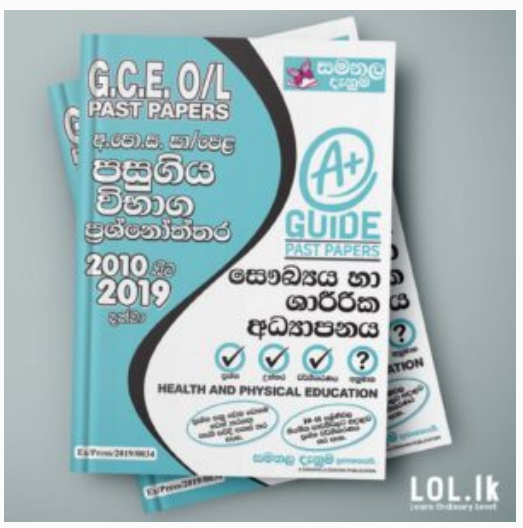

GCE O/L EXAM, HEALTH & PHYSICAL EDUCATION
O/L Health & Physical Education Past P...
රු 350.00