අ.පො.ස. (සා.පෙළ) විභාගය - 2022 (2023)

85 - ගෘහ ආර්ථික විද්‍යාව

1. පහත සඳහන් සිද්ධිය අධ්‍යයනය කර, දී ඇති ප්‍රශ්නවලට කෙටි පිළිතුරු සපයන්න.

මව, පියා සහ කුඩා දියණියන් දෙදෙනෙක් සිටින මධ්‍යම පාන්තික පවුලකි. අවුරුදු 4ක් වයසැති වැඩිමහල් දියණිය පෙර පාසල් යයි. කුඩා දියණියගේ වයස මාස පහකි. පියා පෞද්ගලික ආයතනයක ආරක්ෂක නිලධාරියෙකු ලෙස සේවය කරයි. මව කාර්යබහුල ගෘහණියකි. මොවුන්ගේ නිවස කුමර හතරකින් සමන්විත වුව ද එය මනාව සංවිධානය කර ඇත.

(i) පෙර පාසල් දරුවාගේ විශේෂ පෝෂණ අවශ්‍යතා දෙකක් සඳහන් කරන්න.

- ශක්ති අවශ්‍යතාවය
- යකඩ අවශ්‍යතාවය
- කැල්සියම් අවශ්‍යතාවය
- ප්‍රෝටීන් අවශ්‍යතාවය
- විටමින් A අවශ්‍යතාවය (ඊට්‍රෝජන් ක්‍රියාකාරීත්වයට විටමින් A අවශ්‍යතාව ඇත.)

කරුණු 2ට ලකුණු 02

(ii) වැඩිමහල් දියණියගේ හතරවැනි උපන්දින සාදය සඳහා පෙර පාසලට රැගෙන යාමට සුදුසු පරිරක්ෂණය කරන ලද ආහාරයක් නම් කර, එම ආහාරයේ අඩංගු පෝෂ්‍ය පදාර්ථයක් සඳහන් කරන්න.

- පොල් පොල් - මේදය, කාබෝහයිඩ්‍රේට්
- අල පොල් - කාබෝහයිඩ්‍රේට්
- කිරිපොල් - ප්‍රෝටීන්, කාබෝහයිඩ්‍රේට්
- මාළුමෙලෝස් - ප්‍රෝටීන්, කාබෝහයිඩ්‍රේට්
- පුහුල් දෝසි - කාබෝහයිඩ්‍රේට්
- බූන්දි - මේදය, කාබෝහයිඩ්‍රේට්
- දොදොල් - මේදය, කාබෝහයිඩ්‍රේට්
- මස්කටි - මේදය, කාබෝහයිඩ්‍රේට්
- කොත්තමල්ලි - විටමින් C, A කාබෝහයිඩ්‍රේට්
- කරි පොඩි - ප්‍රෝටීන්, කිනි කාබෝහයිඩ්‍රේට්
- මධුමල්ලි විටමින් A, B2

කරුණු 2ට ලකුණු 02

ලකුණු 1+1 = 2

(iii) පියාට උදේ ආහාරය සඳහා රැකියාවට රැගෙන යා හැකි වාෂ්පයෙන් තම්බන ලද ප්‍රධාන ආහාර වර්ග දෙකක් ලියන්න.

- ඉඳි ආප්ප
- පොල් පිට්ටු / මනිපිට්ටු / සේවරි පිට්ටු/ කුරක්කන් පිට්ටු
- ඉඩ්ලි
- කොල කන්දා
- ඩම්ප්ලිං

කරුණු 2කට ලකුණු 02

Scanned with CamScanner

(iv) මව් නිරන්තරයෙන් පෙළෙන බව පවුල් සෞඛ්‍ය නිලධාරිනිය පැවසුවාය. මව් තුළින් දිස් වූ රෝග ලක්ෂණ දෙකක් සඳහන් කරන්න.

- අලස බව
- සුදු මැලි බව
- වෙහෙසට පත්වීම / මහන්තියෙ
- හෘද ස්පන්දන වේගය වැඩි වීම
- තෙහෙට්ටුව
- හතිය
- දුර්වල තෙනුව

කරුණු 2කට ලකුණු 02

(v) කුඩා දරුවාගේ ළදරු කමිසයට (baby shirt) වාටි මැස්ම ලෙස යොදා ගත හැකි අලංකාරය ගෙන දෙන මැහුම් තුම දෙකක් නම් කරන්න.

- සිප්පි වාටි මැස්ම
- බලැන්කට් මැස්ම
- ඇඹරුම් මැස්ම

කරුණු 2 කට ලකුණු 02

(vi) කුඩා දියණියගේ උපන් බර කි.ග්‍රෑම් 2.8ක් විය. ඇයට අවුරුද්දක් වයස වනවිට අපේක්ෂිත ශරීර බර කොපමණද?

8.4kg

(2.8 kg x 3 = 8.4kg)

ලකුණු 02

(vii) මාස හතක් වූ කුඩා දරුවා සඳහා සුදුසු ක්‍රීඩා භාණ්ඩ දෙකක් ලියන්න.

මිහිරි නාද නගන, චලනය වන, සැහැල්ලු, වර්ණවත් ක්‍රීඩා භාණ්ඩ

මේවාට අදාල ක්‍රීඩා භාණ්ඩ සඳහා ප්‍රකෘති ලබා දෙන්න.

කරුණු 2කට ලකුණු 02

(viii) නිවස තුළ දී මෙම දරුවන් මුහුණ දියහැකි හදිසි අනතුරු දෙකක් සඳහන් කරන්න.

- වැටීම
- පිලිස්සීම
- උගුර, නාසය තුළ යමක් හිරකර ගැනීම
- විදුලියෙන් වනහානි
- ආයුධ වලින් වන හානි කැපීම / කැලීම
- විෂ ද්‍රව්‍ය පෙවීම
- ජලයෙන් හිදුවන හානි

කරුණු 2 කට ලකුණු 02

Scanned with CamScanner

(ix) මොවුන්ගේ නිවසෙහි සංවිධානය කර ඇති බහුකාර්ය ඒකක දෙකක් ලියන්න.

- විසිත්ත කාමරයේ කොටසක් කෑම කාමරය සඳහා වෙන් කිරීම
- විසිත්ත කාමරයේ කොටසක් පෙර පාසල් දරුවාගේ ක්‍රියාකාරකම් සඳහා භාවිත කිරීම
- මුළුතැන්ගෙයි කොටසක් ගබඩා කාමරය ලෙස භාවිත කිරීම
- මුළුතැන්ගෙයි කොටසක් කෑම කාමරය සඳහා භාවිත කිරීම

කරුණු 2කට ලකුණු 02

(x) හරස් සංවාතනය යනු කුමක් ද? මෙම නිවසෙහි හරස් සංවාතනය පිළිබිඹු වන අවස්ථාවක් සඳහන් කරන්න.

- හරස් සංවාතනය යනු කාමරයකට හෝ ශාලාවකට එක් පැත්තකින් වාතය ඇතුළු වී ඊට සමාන්තර අනෙක් පැත්තෙන් වාතය පිට වී යාමේ ක්‍රියාවලියයි.

  මෙම නිවසේ විසිත්ත කාමරයේ දොර ජනේල් එසේ මුහුණට මුහුණ ලා යොදා තිබීම එවැනි අවස්ථාවකි.

පැහැදිලි කිරීමට ලකුණු 01
උදාහරණයට ලකුණු 01
(ලකුණු 2 x 10 = 20)

Scanned with CamScanner

2. (i) ඇඳුමක වාටියක් මසා නිම කිරීමේ දී අනුගමනය කරන පියවර තුනක් සඳහන් කරන්න.

ල. 2
- වාටිය නැමීම දෙවරක් තැබීම. (සිලිවෙල, තිබිය යුතු)
- තුල් ඇදීම
- වාටි මැස්මක් මසා නිම කිරීම

එක් කරුණකට ලකුණු 01 බැගින් ලකුණු 03

(ii) කෙඳි වර්ගීකරණයට අනුව මිනිසා විසින් සාදන ලද කෙඳි වර්ග දෙකක් නම් කර, ඒ එකිනෙකට උදාහරණ එකක් බැගින් දක්වන්න.

- **අර්ධ කෘතිම කෙඳි**
- **රෙයෝන්**
  - විස්කෝස් රෙයෝන්
  - කියුප්‍රා ඇමෝනියම් රෙයෝන්
  - සෙලියුලෝස් ඇසිටේට් රෙයෝන්
  - නයිට්‍රෝ සෙලියුලෝස් රෙයෝන්
- **කෘතිම කෙඳි**
  - පොලිමයිඩ - නයිලෝන්
  - පොලිඑස්ටර් - පොලියෙස්ටර්
  - අක්‍රිලික් - ඕර්ලෝන්
- **වෙනත් කෙඳි**
  - රත්
  - පිදි
  - වීදුරු

කෙඳි වර්ග 2ම ල. 2
උදාහරණ 2ම $\frac{1}{2}$ බැගින් 1

කෙඳි වර්ග දෙකක් නම් කිරීමට ලකුණු 1 $\frac{1}{2}$

උදාහරණ දෙකට ලකුණු 1 $\frac{1}{2}$

මුළු ලකුණු - 03

(iii) සවහන් ලියන්න.

(a) ඉදරු ඇඳුමක තිබිය යුතු විශේෂ ලක්ෂණ

(a)

- මූට්ටු අවම වීම
- පැතලි මූට්ටුව යෙදීම
- විවර පියවීම සඳහා ටේප් හෝ රිබන් ඇල්ලීම
- සිනිඳු කපු වැනි රෙදිවලින් නිර්මාණය වී තිබීම
- ලා පාට වීම
- පන්නය සරල වීම
- ලිහිල් වීම
- ඇඟලෑමට හා ගැලවීමට පහසු වීම
- බොත්තම් සහිත වීම.

කරුණු 02 ට ලකුණු 02

Scanned with CamScanner

(b) මැහුම් නියැදි සකස් කිරීම

- ලා පාට කපු රෙදි තෝරා ගැනීම
- ගැලපෙන වර්ණවල නූල් භාවිතය
- නියැදි නියමිත දිග හා පළලින් යුක්ත වීම
- හොඳපිට හා නොපිට ක්‍රමවත් වීම
- මැහුම්වල නිවැරදි ආරම්භය හා අවසානය
- මැස්ම ඒකාකාරී බවින් යුක්ත වීම
- මැස්ම පැහැදිලිව හඳුනා ගත හැකි වීම

කරුණු දෙකට ලකුණු 02

මුළු ලකුණු 10

3. (i) 'ආහාර' යන්න අර්ථ දක්වන්න.

සිරුරට අවශ්‍ය ශක්තිය ලබා දීම, වර්ධනය සහ පැවැත්ම, ලෙඩරෝග වලින් ආරක්ෂා කිරීම සඳහා ක්‍රියා කරන සිරුරට විෂ නොවන ඝන හෝ ද්‍රව වශයෙන් ලබා ගන්නා ද්‍රව්‍ය "ආහාර" ලෙස හැඳින්වේ.

කරුණු තුනකට 3 - 1
2 - 1½
1 - ½

(ලකුණු 03)

(ii) ආහාර පිළියෙල කිරීමේ දී ඒවායේ ගුණාත්මක ලක්ෂණ ආරක්ෂා කර ගැනීම සඳහා සැලසිලිමත් විය යුතු කරුණු තුනක් ලියන්න.

- කැපීමට පෙර සේදීම (ලුණු හෝ ක්ලෝරීන් පෙති යෙදූ ජලයෙන් සේදීම)
- වඩාත් සිහින්ව නොකැපීම
- අමුවෙන් ආහාරයට ගන්නා විට ඊට ආසන්නයේම කැපීම
- පිරිසිදු හා සුදුසු උපකරණ හා මෙවලම් භාවිතය
- ආහාර සමග ප්‍රතික්‍රියා නොකරන බඳුන් හා මෙවලම් භාවිතය
- රස ගැන්වීමේදී දේශීය ස්වාභාවික කුළුබඩු භාවිතය. / පදිනි කිරීම
- පෝෂක සංරක්ෂිත කුම භාවිතය
- ඉන්ද්‍රියාත්මක ඇසුරුව

කරුණු 3කට ලකුණු 03

(iii) අමුත්තෙකු සඳහා සුදුසු විශේෂ දිවා ආහාරවේලක බොජුන් පතක් සැලසුම් කරන්න.

- විශේෂ බත් වර්ගයක් විම
- ඊට ගැළපෙන අනෙකුත් ආහාර තෝරා ගැනීම
- විවිධත්වය - වර්ණය / වයනය/ රසය / පිසීමේ ක්‍රම ආදියෙහි
- අධික දියරමය ආහාර නොතිබීම
- සලාද, වට්ටි, මෝජු, අච්චාරු ආදිය ගැලපෙන සේ යොදා ගැනීම
- අතුරුපසක් අනිවාර්ය වීම

ගැළපීම බලා ලකුණු දෙන්න.
ඇසුරුව අනිවාර්යයි.

කරුණු 4කට ලකුණු 04

මුළු ලකුණු 10

Scanned with CamScanner

4. (i) කුඩා අවධියේ ඇතිවන කැල්සියම් ඌණතාවයෙහි රෝග ලක්ෂණ තුනක් සඳහන් කරන්න.

- දත් ඒම ප්‍රමාද වීම
- ඇවිදීම ප්‍රමාද වීම
- කකුල් බකල් වීම
- ගැටෙන දණහිස් සහිත වීම
- මැණික් කටුව, වළලුකර වැනි සන්ධි ඉදිමීම
- පර්ශු ඒකාකාරී ලෙස වර්ධනය නොවීම නිසා පර්ශුවල දිලිසෙන පබළු වැනි කොටස් දිස්වීම

කරුණු 3කට ලකුණු 03

(ii) 'දෛනික ආහාරයේ තන්තු ඇතුළත් කිරීම වැදගත් ය.' මීට හේතු තුනක් ඉදිරිපත් කරන්න.

- මලබද්ධය වළක්වාලීම / අන්ත්‍ර තුළ ක්‍රමාකුංචන ක්‍රියාවලිය වේගවත් කරයි.
- කුසගින්න ඇතිවීම ප්‍රමාද කිරීම / ප්‍රමාණවත් බව
- ආන්ත්‍රික පිලිකා ඇතිවීම වළක්වයි.
- බෝ නොවන රෝග ඇතිවීම වළක්වා ගැනීම (දියවැඩියාව, අධි රුධිර පීඩනය, ඉළිඤ්ඤා, හෘද රෝග, කොලෙස්ටරෝල් පාලනය)
- ස්ථූලතාවය ඇතිවීම වළක්වා ගැනීම

කරුණු 3කට ලකුණු 03

(iii) දරුවන් අතර මන්දපෝෂණ තත්ත්වය ඇතිවීමට බලපාන කරුණු හතරක් පැහැදිලි කරන්න.

- අයහපත් ආර්ථික තත්ත්වය
- නුගත්කම / නොදැනුවත්කම
- නොසැලකිලිමත්කම
- පෝෂණය හා සම්බන්ධ දැනුම හා ආකල්ප නොමැති බව
- අයහපත් සෞඛ්‍ය පුරුදු අනුගමනය කිරීම
- දරුවන් අතර වයස් පරතරය අඩු වීම
- යොවුන්වියේ ගැබ්ගැනීම
- සෞඛ්‍ය සේවා නොලැබී යාම
- දරුවන්ට අතිරේක ආහාර දීම ප්‍රමාද කිරීම
- පණුරෝග වැනි ආසාදනවලින් පෙළීම
- නිතර රෝගී වීම
- කුඩාකළ නිසි පෝෂණයක් නොලැබීම
- මුල් පෝෂණ මහා පෝෂණ අඩු වීම.

කාරණු පමණක් නම් ලකුණු 3 කෙටියෙන් විස්තර වෙයි.

කරුණු 4කට ලකුණු 04

මුළු ලකුණු 10

Scanned with CamScanner

5. (i) මනා ගෘහීය සම්පත් කළමනාකරණය තුළින් පවුලේ සාමාජිකයන්ට සැලසෙන වාසි තුනක් සඳහන් කරන්න.

- පවුලේ අවශ්‍යතා හා අපේක්ෂා ඉටු වීම
- පවුලේ සාමාජිකයන් තෘප්තිමත් වීම / මානසික සුවය
- ගෘහ කාර්යයන් සාර්ථකව ඉටු කර ගත හැකි වීම / ~~අනෙකුත් කොටස~~
- පවුල තුළ අන්‍යෝන්‍ය අවබෝධය ලබා ගත හැකි වීම
- පවුලේ සමගිය, සහයෝගීතාවය ඇතිවීම
- ගෘහයේ මනා සැලසුමක් හා සංවිධානයක් ඇතිවීම / අනෙකුත් කොටස

කරුණු 3 ට ලකුණු 3යි.

(ii) 'කාලය සහ විදුලිය, ගෘහ කළමනාකරණයේ දී වැදගත් වන සම්පත් දෙකකි.' ගෘහීය කාර්යයන්හි දී විද්‍යුත් ශක්තිය යොදා ගැනෙන විවිධ ආකාර තුනක් උදාහරණ සහිතව දක්වන්න.

- ආලෝකය ලබා ගැනීම - විදුලි බල්බ
- තාප ශක්තිය ලබා ගැනීම - උදුන් , අවන්, ටෝස්ටර්, විදුලි කේතල්, හීටර්
- යාන්ත්‍රික ශක්තිය - බ්ලෙන්ඩරය, විද්‍යුත් බිටරය, විදුලි පංකාව, ග්‍රයින්ඩරය, පොල්ගාන උපකරණය, ජල මෝටරය
- ධ්වනි ශක්තිය - විදුලි සීනුව

ල. $1\frac{1}{2}$ - ල. $1\frac{1}{2}$

ආකාර 03 ට ලකුණු $1\frac{1}{2}$

මුළු ල. 3

උදාහරණ 03 ට ලකුණු 03යි

(iii) නිවෙස් අලංකරණයේ දී විධිමත් හා අවිධිමත් තුලනය පිළිබිඹු වන අවස්ථා එක බැගින් රූප සටහන් මඟින් ඉදිරිපත් කරන්න.

විධිමත් තුලනය

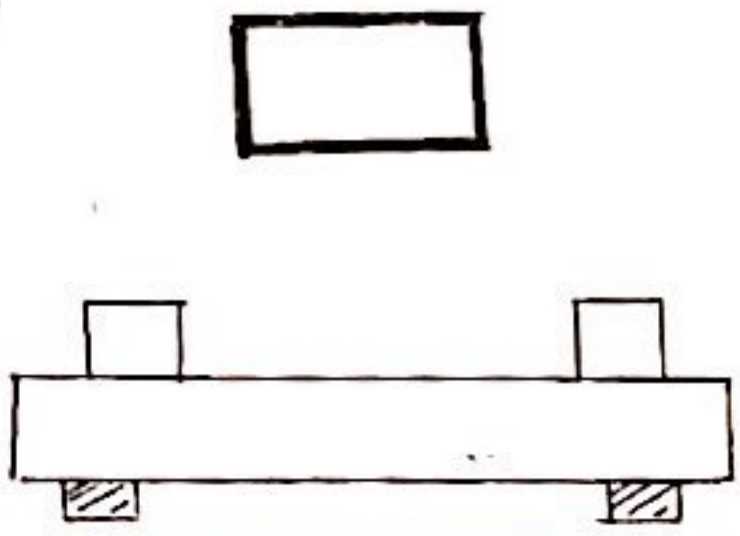

අවිධිමත් තුලනය

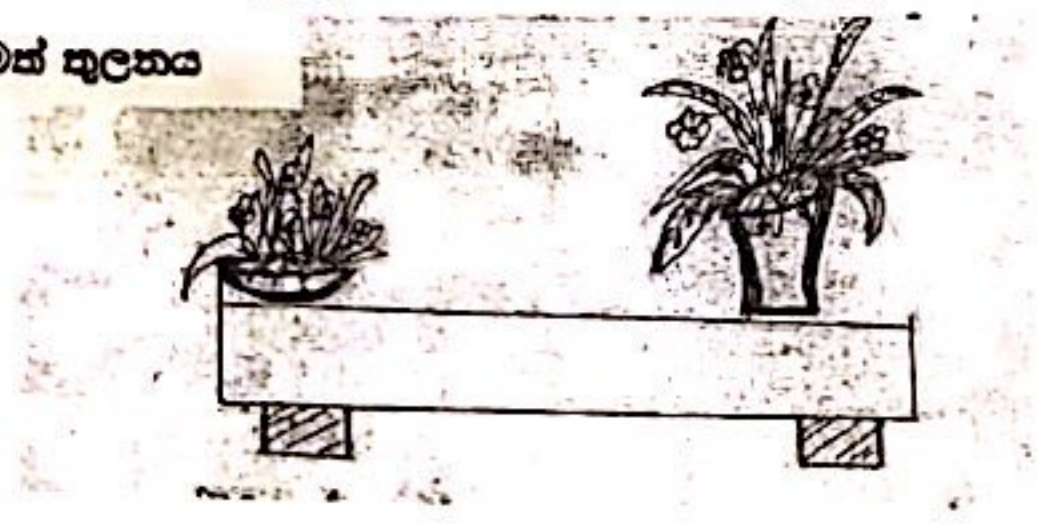

මෙබඳු රූපසටහන් සඳහා ලකුණු ලබා දෙන්න

ලකුණු 2 x 2 = 4

මුළු ලකුණු 10

Scanned with CamScanner

6. (i) ගර්භණී අවධියේ අවදානම් සාධක තුනක් සඳහන් කරන්න.

- දිය වැඩියාව
- අධිරුධිර පීඩනය
- ඇඳුම
- මවගේ වයස අඩු හෝ වැඩි බව
- සමාජ රෝග
- උස අඩු බව
- සංජානීය රෝග (තැලිසීමියාව, හිමෝෆිලියාව)
- බර අඩු හෝ වැඩි බව

කරුණු 3 ට ලකුණු 03

(ii) ළදරුවාට අතිරේක ආහාර පිළියෙල කිරීමේ දී අනුගමනය කළ යුතු කරුණු තුනක් ලියන්න.

- ප්‍රමාණය මෙන්ම පෝෂණ ගුණය ක්‍රමයෙන් වැඩි කිරීම
- ලුණු හා සීනි එකතු නොකිරීම
- විවිධත්වයෙන් යුත් ආහාර එකතු කිරීම
- අර්ධ ඝන ආකාරයෙන් ආරම්භ කර ක්‍රමයෙන් ඝන තත්වයට පත් කිරීම
- ජීර්ණය වීමේ පහසුව
- පිරිසිදු උපරකණ හා මෙවලම් භාවිතය
- විවිධ ආහාර ක්‍රමයෙන් එකතු කිරීම / දෛනික ශක්තිය සපුරන ආහාර සම්පාදනය කිරීම.

කරුණු 3 ට ලකුණු 03

(iii) ළදරු අවධිය තුළ සිදුවන සමාජ වර්ධනය කරුණු තනරක් ඇසුරෙන් පැහැදිලි කරන්න.

- මව හඳුනා ගැනීම.
- පියා ඇතුළු නිවසේ අය හඳුනා ගැනීමට යොමුවේ.
- නිතර හමුවන දරුවන් පිළිබඳ උනන්දුවක් දක්වයි.
- අන් අය සමඟ සිනාසීමට යොමු වේ.
- දරුවන් සමඟ සෙල්ලමට කැමැත්තක් දක්වයි.
- කණ්ණාඩිය තුළින් දිස්වන ප්‍රතිබිම්බයට ප්‍රතිචාර දක්වයි.
- අමුත්තන් දුටු විට බිය පෙන්වයි.
- කෙමෙන් මිත්‍ර වීමට පෙළඹේ.

කරුණු 4ට ලකුණු 04
මුළු ලකුණු 10

අනුපිළිවෙල සකසදැයි බලා ලකුණු දෙන්න.

(9) WWW.PastPapers.WiKi (8)
Downloaded from Past Papers Wiki - Extensive collection of Past papers, Notes and much more!
Scanned with CamScanner

7. (i) 'ආර්ථවහරණය' හඳුන්වන්න.

වයස අ.වු. 45 - 50 පමණ වූ විට මාසිකව සිදුවන ආර්ථවය නතර වීම ආර්ථවහරණය ලෙස හැඳින්වේ. මෙය ප්‍රජනක හෝර්මෝන නිෂ්පාදනය නතර වීම නිසා සිදුවන්නකි.

ලකුණු 03

(ii) නවජ දරුවෙකු තුළ ඇතිවන සංවේදන තුනක් සඳහන් කර, ඒ එකිනෙකට දක්වන ප්‍රතීක ක්‍රියාව බැගින් ලියන්න.

- ශබ්දය - උදා - අධික ශබ්දයට තිගැස්සීම
- ස්පර්ශය - උදා - පියයුරු ස්පර්ශ වූ විට කිරිඋරා බීම, අත්ල ඇඟිල්ලෙන් ස්පර්ශ වූ විට මිට මොලවා ගැනීම
- දෘෂ්ටිය - උදා - ආලෝකයට යොමු වූ විට ඇස් පියාගැනීම

සංවේදන 03 ට 1 1/2

ප්‍රතීක ක්‍රියාවට 1 1/2 ලකුණු 03

(iii) 'සමවයස් සබඳතා යොවුන් දරුවාගේ සංවර්ධනය කෙරෙහි ධනාත්මකව හා සෘණාත්මකව බලපෑම් ඇති කරයි කරුණු හතරක් ඇසුරෙන් සාකච්ඡා කරන්න.

- රංචු ලැදියාව නිසා සමාජ වර්ධනය අවස්ථා ලබයි.
- අනුකරණය හා විරාහිවන්දනය නිසා හොඳ ගතිගුණ ප්‍රගුණ කිරීමට හැකිවීම
- ස්වීයත්වය ගොඩනගා ගැනීමට හැකි වීම
- සමාජයට හිතකර ශ්‍රමදාන වැනි ක්‍රියාවල නිරත වේ.
- පෞරුෂ වර්ධනයට දායක වේ.
- අන් අයට උදව්වු කිරීමට උනන්දු වේ.
- ආත්ම කේන්ද්‍රීය බවින් මිදීමට අවස්ථාව ලබයි.
- වගකීම් දැරීමට කැමැත්ත දක්වයි.
- නායකත්ව ලක්ෂණ ගොඩනගා ගනී.
- සමාජ සම්මතයන්ට ගරු කිරීමට පෙළඹේ

කරුණු 2 කට ලකුණු 02

සෘණාත්මක බලපෑම්

- විවිධ බලපෑම්වලට මුහුණදීම තුළින් ගැටළු ඇතිවේ
- අනුකරණය නිසා අයහපත් ලක්ෂණ පවා පෙන්වයි.
- පවුල් ඒකකයෙන් මිදීමට උත්සහ දරයි.
- දෙමාපියන් හා වැඩිහිටියන් සමඟ ගැටුම් ඇති කර ගනියි.
- සමාජ විරෝධී ගති ලක්ෂණ පෙන්වයි.
- විවිධ නව අත්හදා බැලීමට පෙළඹීම තුළින් අහිතකර මෙන්ම සමාජ ව්‍යසනයට පවා ගොදුරු වෙයි.

කරුණු 2 කට ලකුණු 02

මුළු ලකුණු 10

PAST PAPERS WIKI

Downloaded from Past Papers Wiki - Extensive collection of Past papers, Notes and much more!
Scanned with CamScanner